Würfelnetze ergänzen

Teilaufgabe 1:

RICHTIG	Die Zeichnung ist korrekt (vgl. Lösungsbeispiele, Toleranzbereich von 2 mm zu jeder Seite ist grau markiert). 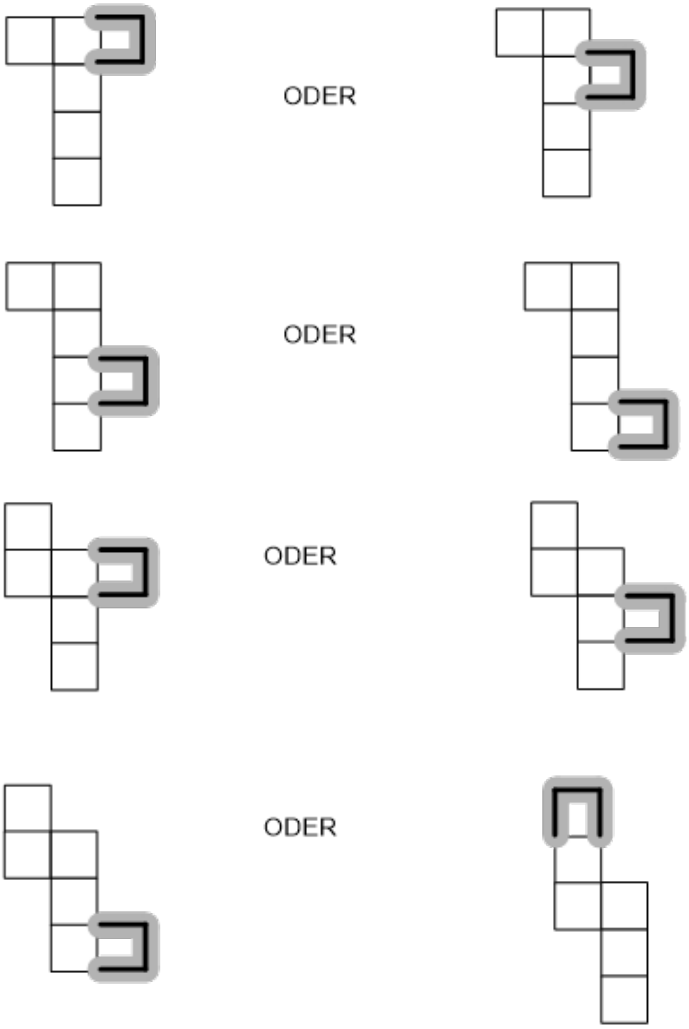

Teilaufgabe 2:

RICHTIG	Die Zeichnung ist korrekt (vgl. Lösungsbeispiele, Toleranzbereich von 2 mm zu jeder Seite ist grau markiert).

	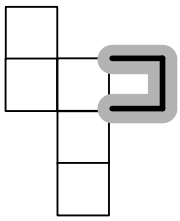 ODER 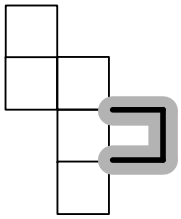 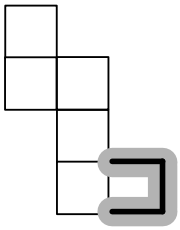 ODER 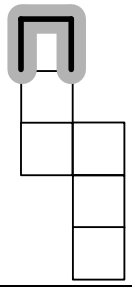